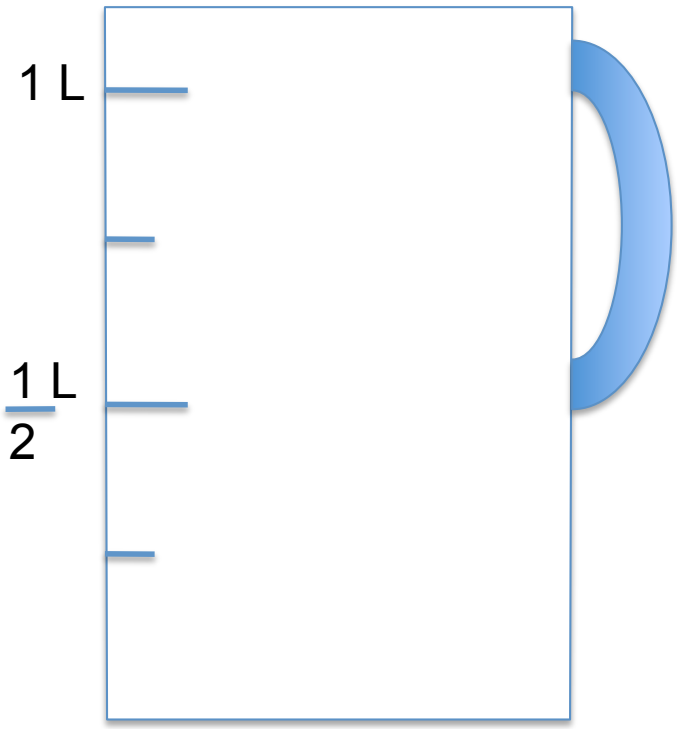

Voici un verre doseur de 1 litre :

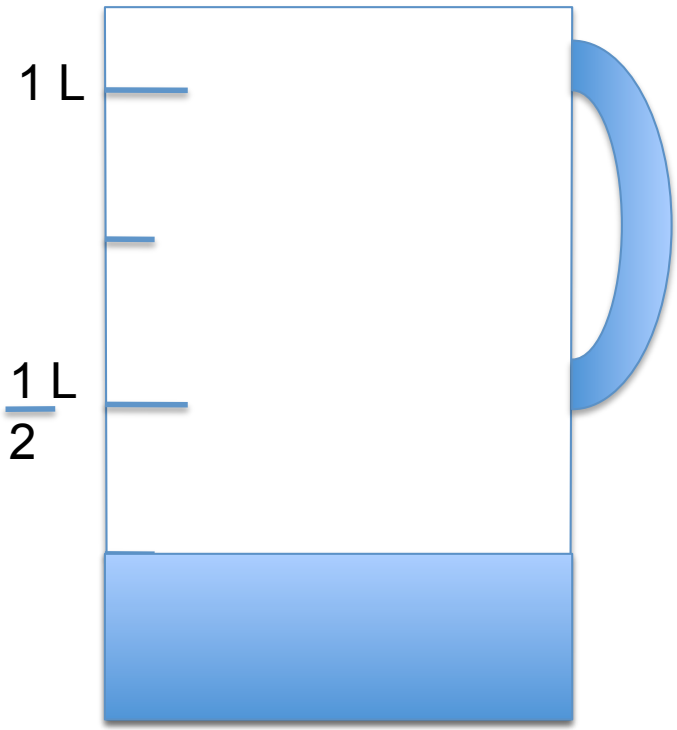

Voici un verre doseur de 1 litre :

Quelle quantité d'eau a-t-on versée?

On a versé $\frac{1}{4}$ (un quart) de litre d'eau

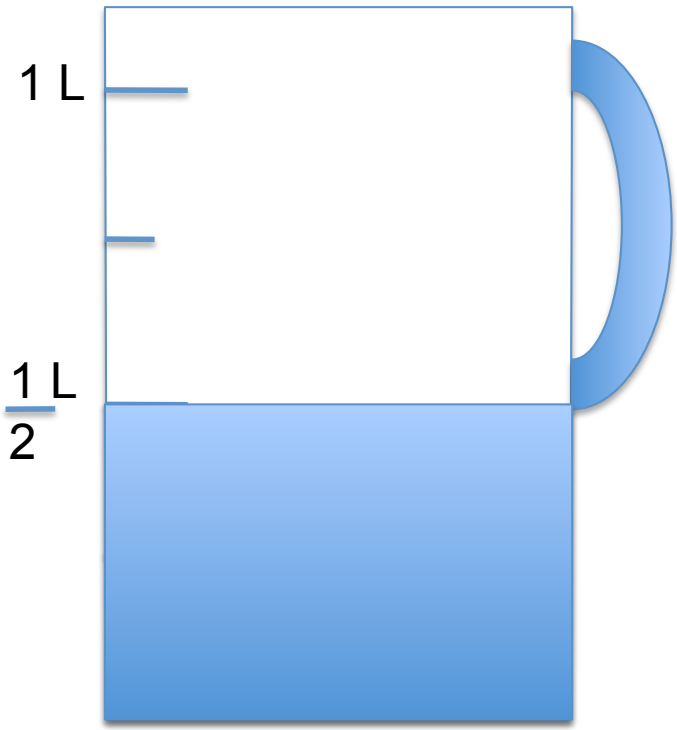

Voici un verre doseur de 1 litre :

Quelle quantité d'eau a-t-on versée?

On a versé $\frac{1}{2}$ (un demi) litre d'eau

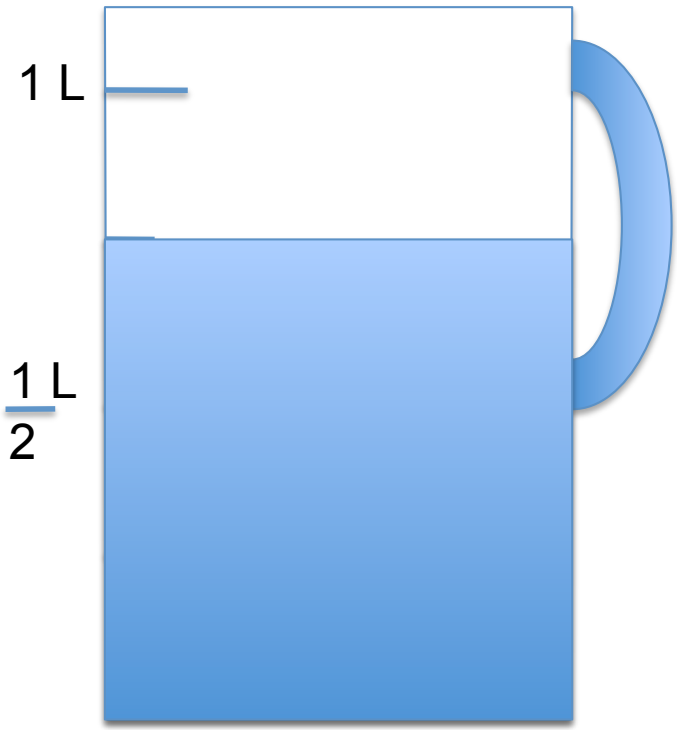

Voici un verre doseur de 1 litre :

Quelle quantité d'eau a-t-on versée?

On a versé $\frac{3}{4}$ (trois quarts) de litre d'eau

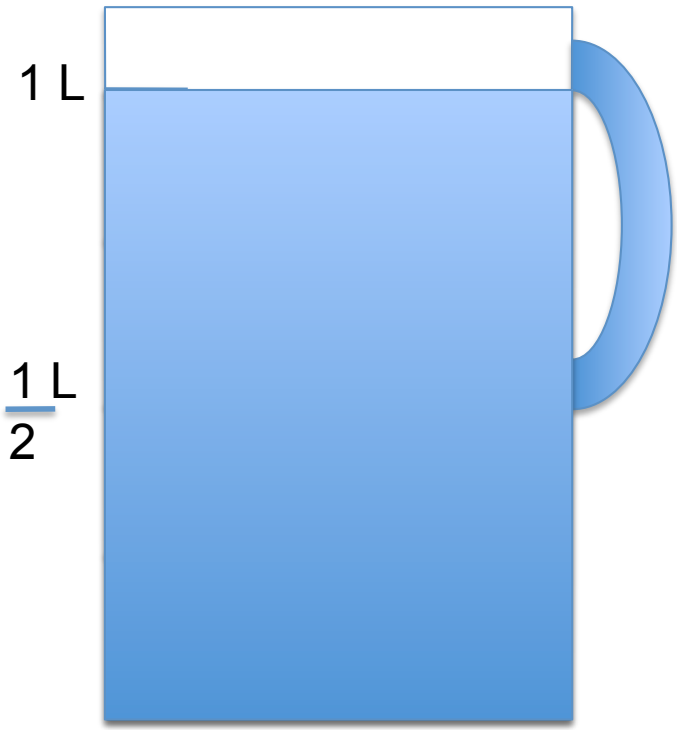

Voici un verre doseur de 1 litre :

Quelle quantité d'eau a-t-on versée?

On a versé 1 litre d'eau